1. Costruisci un **diagramma cartesiano** prelevando dalla tabella i dati relativi alla variazione di temperatura corporea:

Ore	°C
11	37
12	38
13	36
14	39
15	38
16	37
17	38
18	36

2. Costruisci un **istogramma** prelevando dalla tabella i dati relativi alle altezze da terra di alcuni mobili:

Mobili	cm
Letto	50
Armadio	270
Cucina	90
Pensile	210
Tavolo	90
Scansia	210

3. Costruisci un **ortogramma** con i dati relativi alla produzione in tonnellate (T) di grano in vari anni:

Anni	T
1994	150
1995	153
1996	170
1997	185
1998	145

4. Con un **areogramma quadrato** rappresenta i dati relativi alla composizione del vetro comune:

Vetro comune	%	Colore
Ossido di silicio	70	
Ossido di sodio	17	
Ossido di calcio	13	

5. Costruisci un **ideogramma** con i dati relativi alla produzione in tonnellate (T) di ciliegie in alcune città della Toscana:

Città	T
Firenze	2.600
Siena	2.000
Arezzo	1.200
Lucca	1.600
Pisa	2.800

una 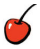 corrisponde a _____ tonnellate